MATEMATIK TAHUN 2

NAMA :…….. KELAS:……

B1D1E1

Menamakan nombor bulat sehingga 1000 dan membilang secara, satu-satu, dua-dua, lima-lima, sepuluh-sepuluh, seratus-seratus

Sebut nombor-nombor berikut dan sebutlah nombor yang terakhir.

(nota: Tandakan [/] bagi murid yang menguasai)

a)

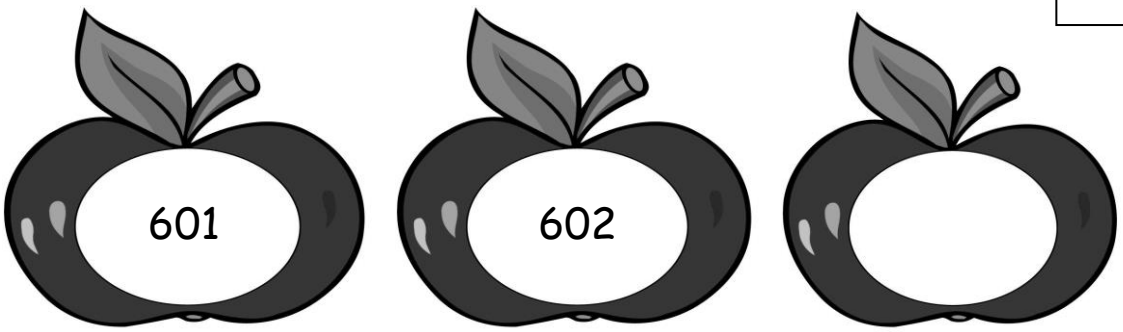

b)

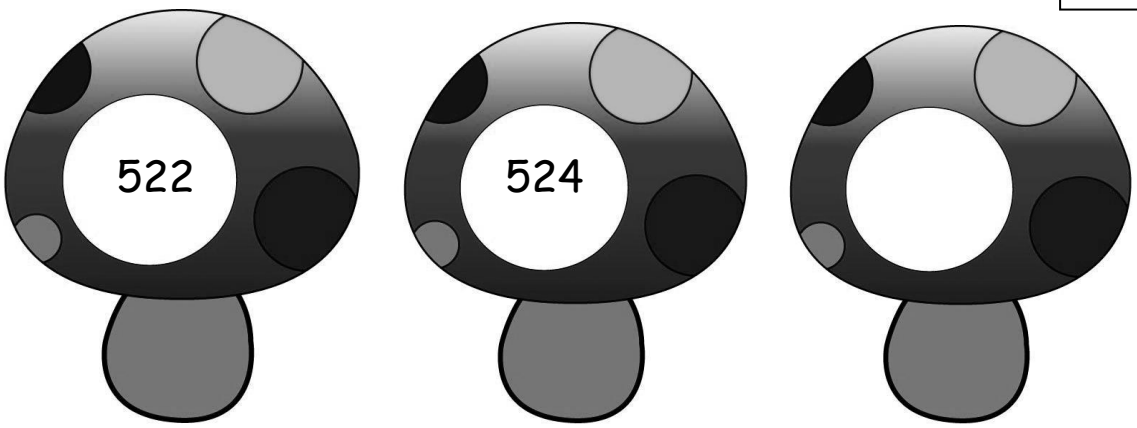

c)

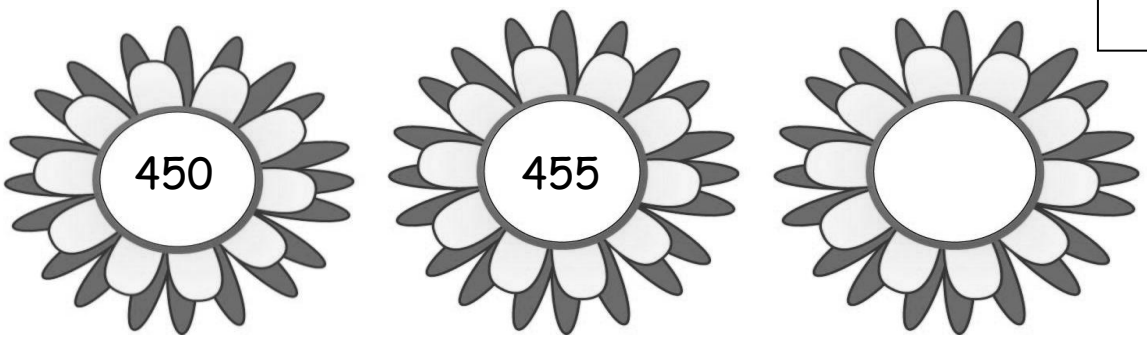

d)

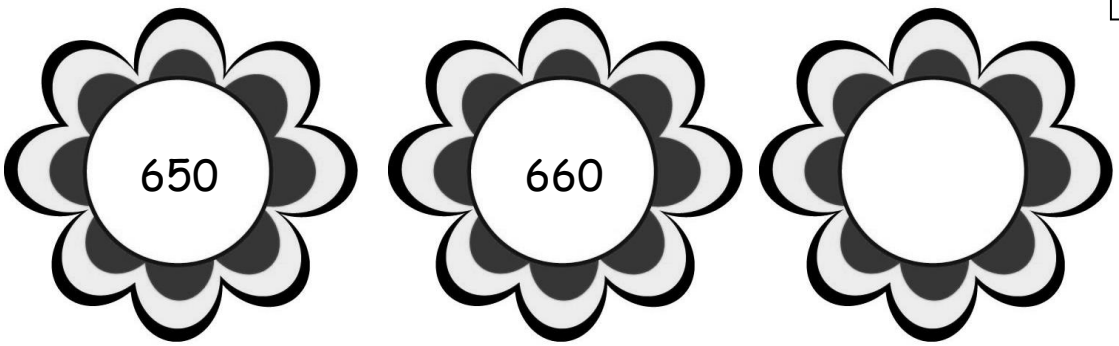

e)

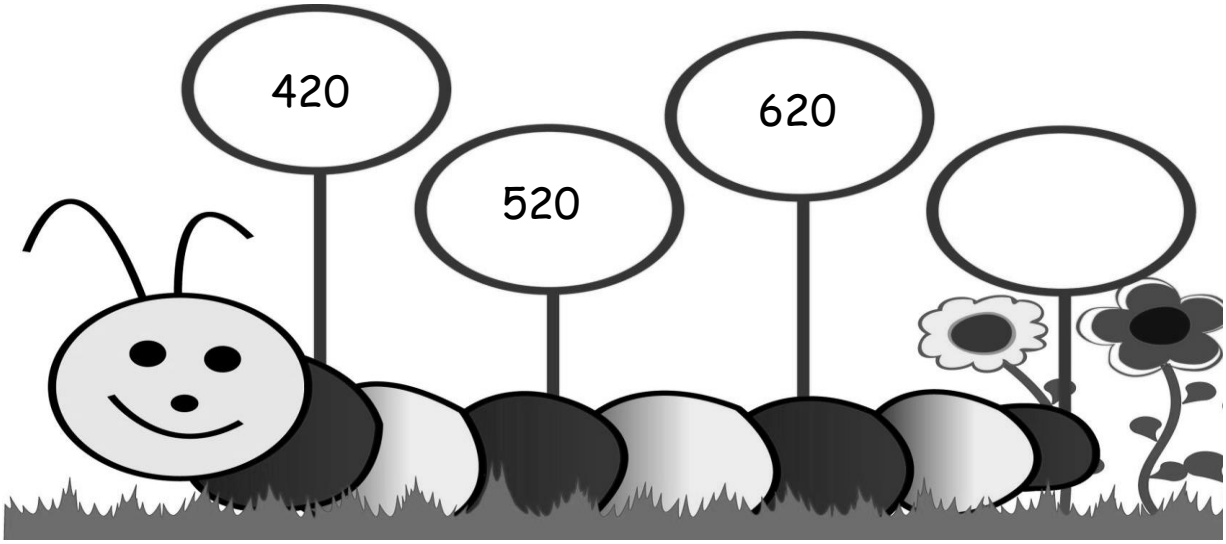

Menguasai ☐ tidak menguasai ☐

MATEMATIK TAHUN 2

NAMA :…… KELAS:……

B1D2E1

Mengenal perbendaharaan kata bagi unit ukuran piawai dan symbol.

(nota: Tandakan [/] bagi murid yang menguasai)

Nyatakan unit ukuran piawai yang berikut:

Sentimeter (cm)

meter (m)

a)

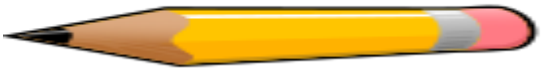

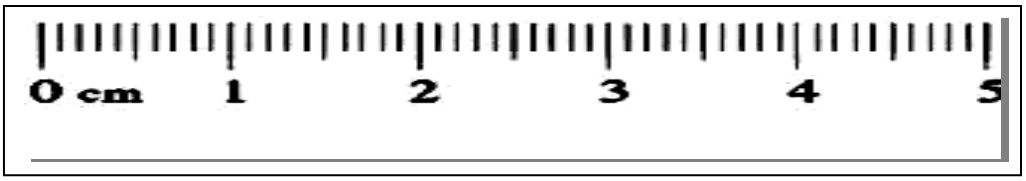

b)

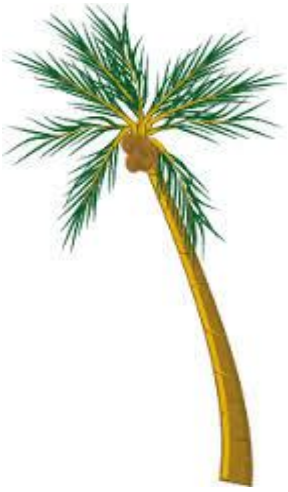

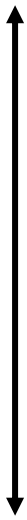

10 m

Nyatakan unit ukuran piawai timbangan berat yang berikut

Kilogram	gram
kg	g

c)

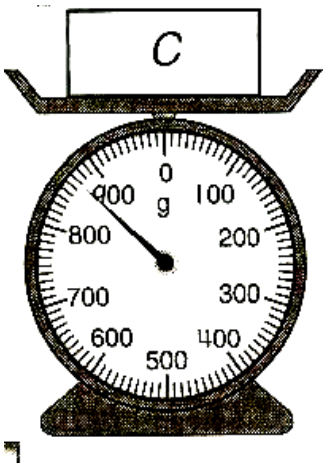

d)

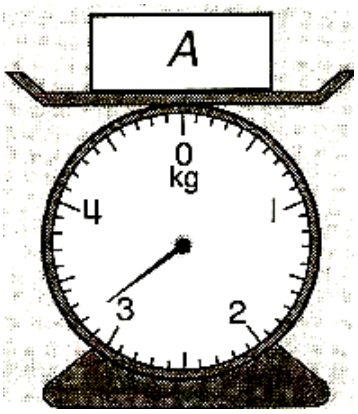

Nyatakan unit ukuran piawai isipadu cecair yang berikut

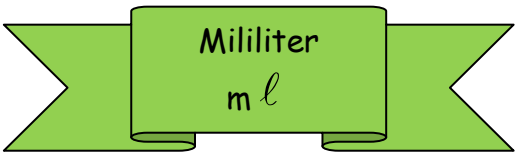

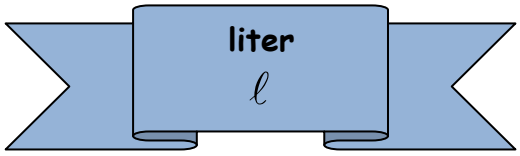

e)

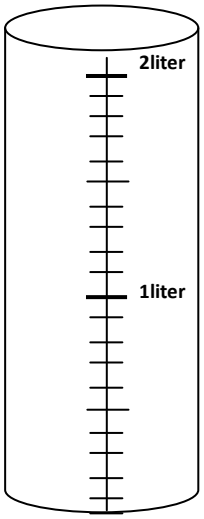

f)

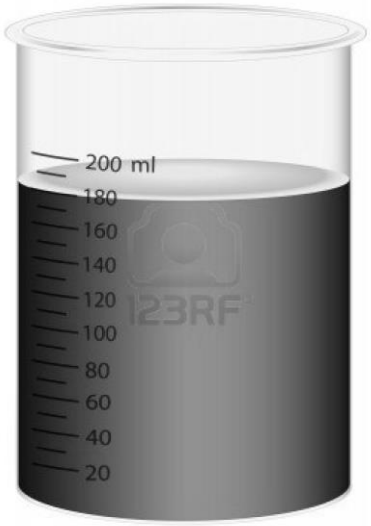

Menguasai ☐ tidak menguasai ☐

MATEMATIK TAHUN 2

NAMA :…… KELAS:……

B1D3E1
Mengenal simbol (×), (÷) dan (=)

(nota: Tandakan [/] bagi murid yang menguasai)

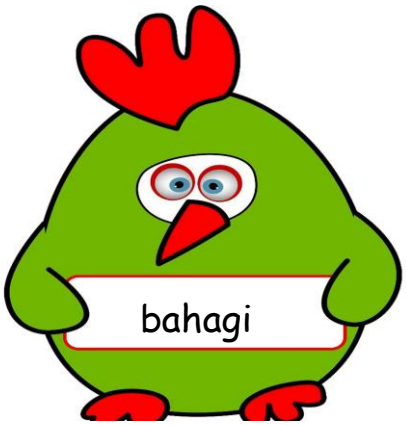

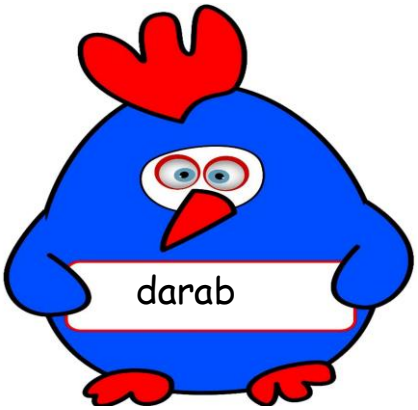

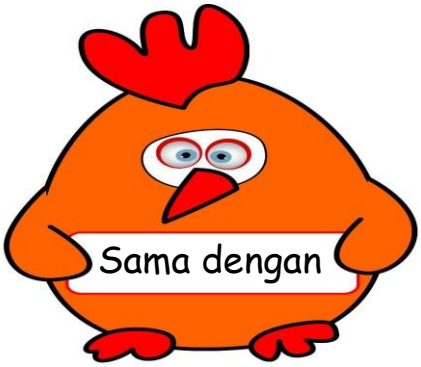

Lukiskan symbol yang sesuai ke dalam kotak.

Menguasai ☐ tidak menguasai ☐

MATEMATIK TAHUN 2

NAMA :…… KELAS:……

B1D4E1
Menyatakan ciri-ciri wang kertas RM50 dan RM100.

Tandakan ☑ pada jawapan yang betul.

(nota: Tandakan / bagi murid yang menguasai)

a)

RM 100

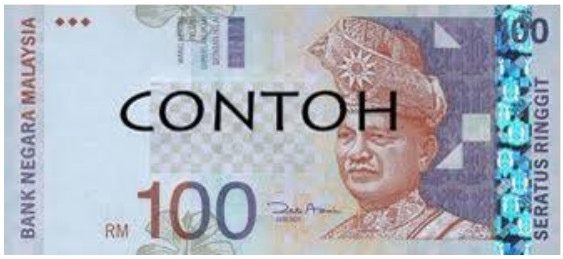

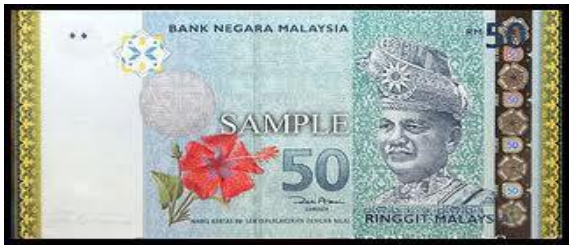

b)

RM 50

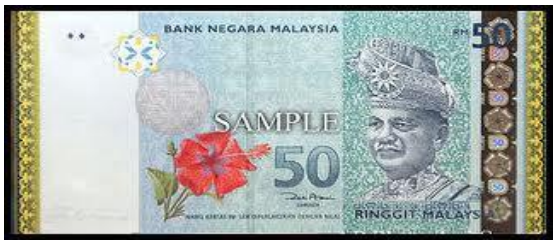

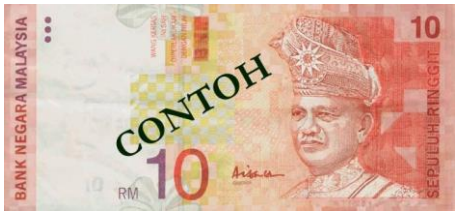

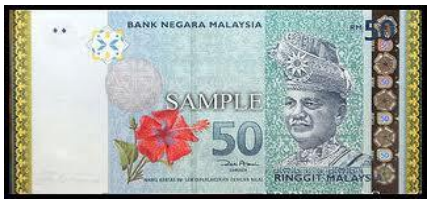

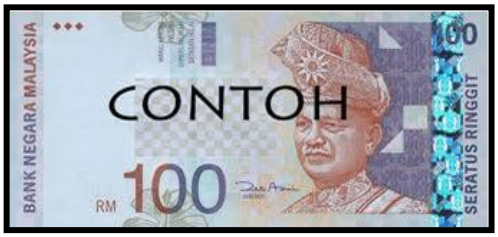

Nyatakan ciri-ciri wang kertas RM 50 dan RM 100 dan padankan jawapan yang betul.

Warna ungu

Warna biru

Bentuk segiempat tepat

Bentuk lebih panjang

Bentuk lebih pendek

Menguasai ☐ tidak menguasai ☐

MATEMATIK TAHUN 2

NAMA :…….. KELAS:……

B1D5E1 Mengenalpasti ciri-ciri bentuk 3D dan 2D.,

(nota: Tandakan | / | bagi murid yang menguasai)

Nyatakan ciri –ciri bentuk 2 D di bawah:

Bentuk 2D	Bilangan		
	Sisi Lurus	Bucu	Sisi lengkung

Nyatakan ciri –ciri bentuk 3 D di bawah:

a)

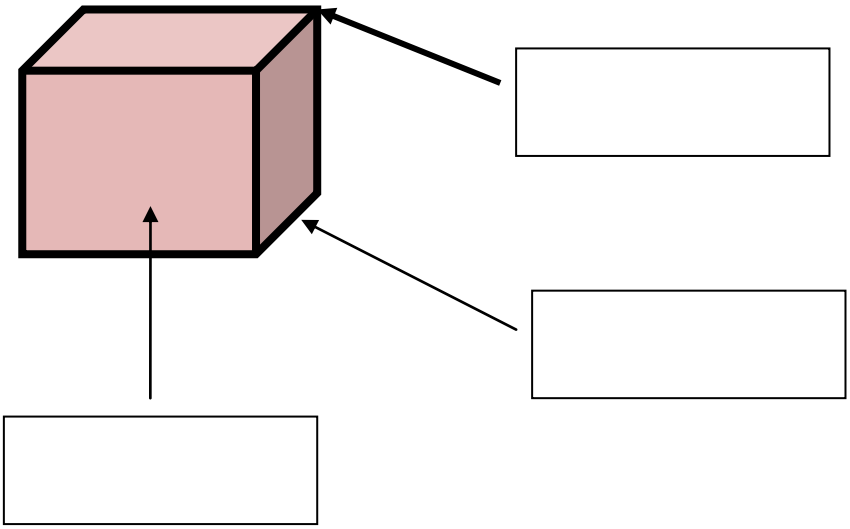

b)

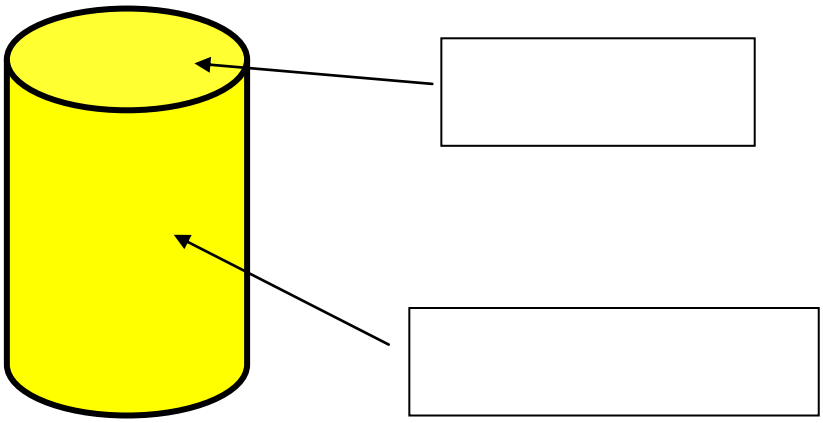

Menguasai tidak mengausai